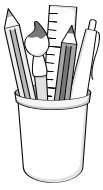

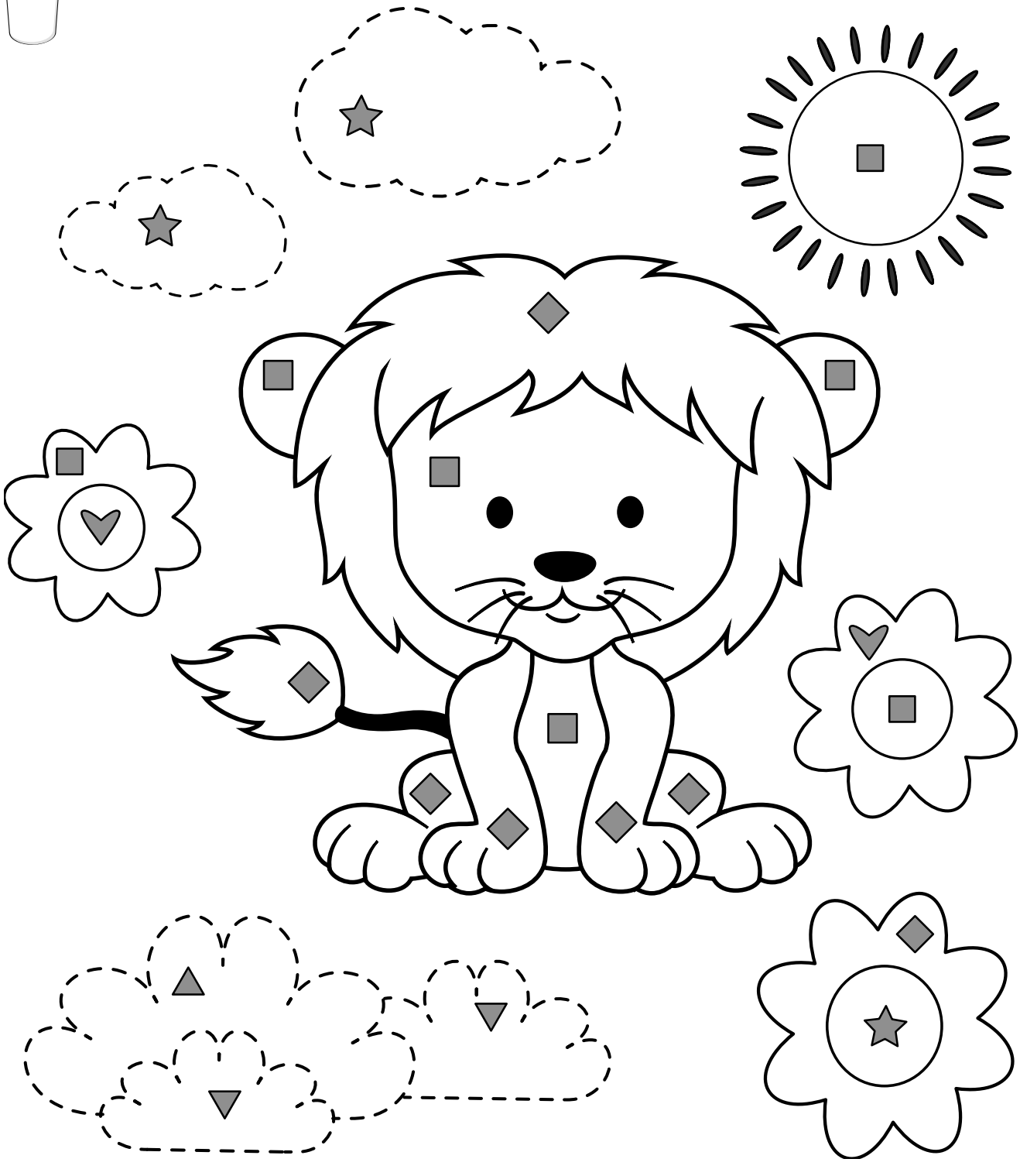

Обведи по пунктиру и раскрась.

■ — жёлтый; ★ — голубой; ▲ — тёмно-зелёный;

♥ — красный; ◆ — оранжевый; ▼ — светло-зелёный.

ЧИСЛО И ЦИФРА 1

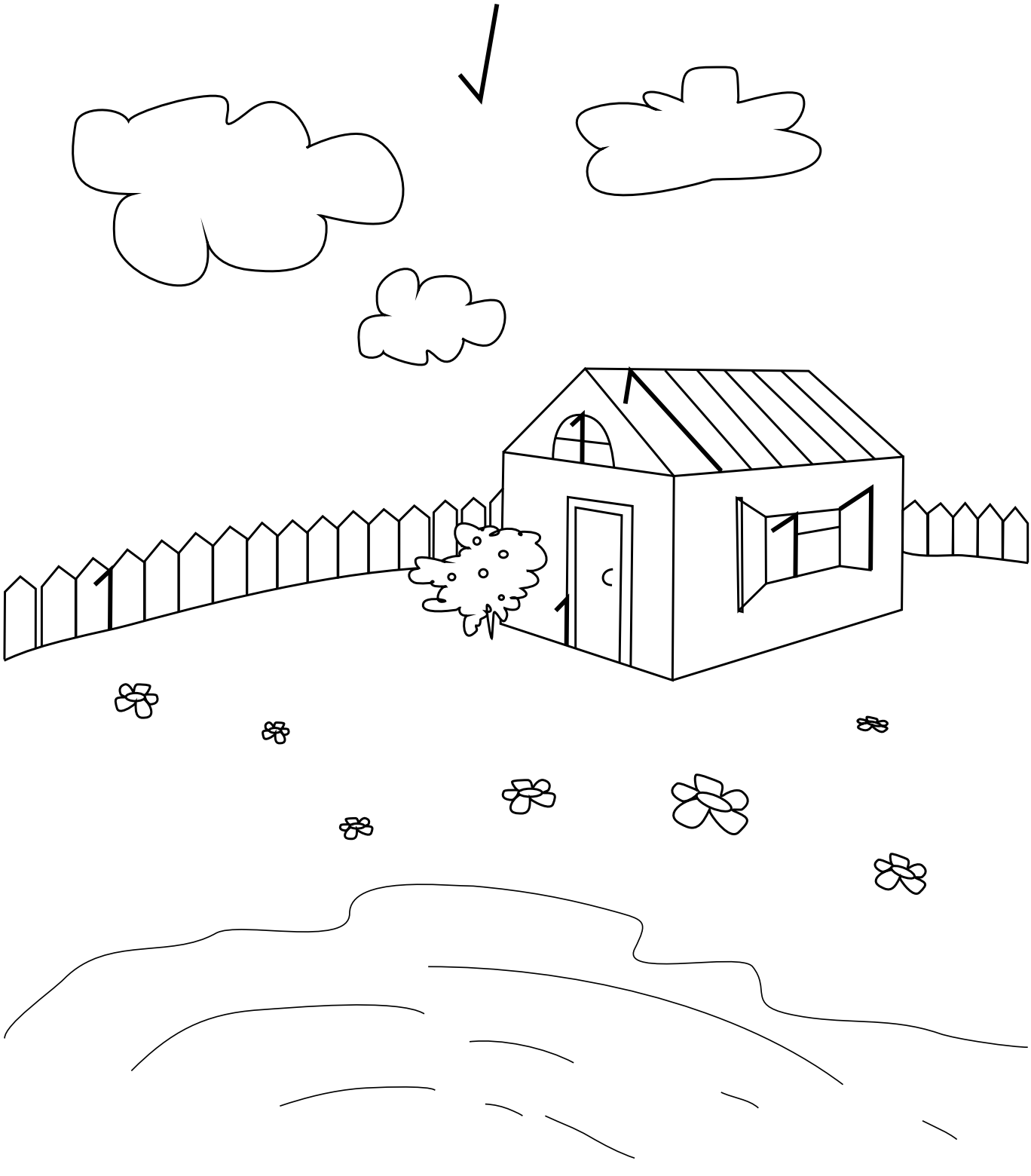

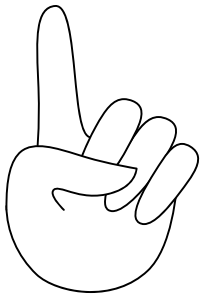

Найди и обведи в кружок цифру 1.

Число ОДИН на письме обозначается цифрой 1. Обведи и напиши цифру 1, стрелочки тебе помогут.

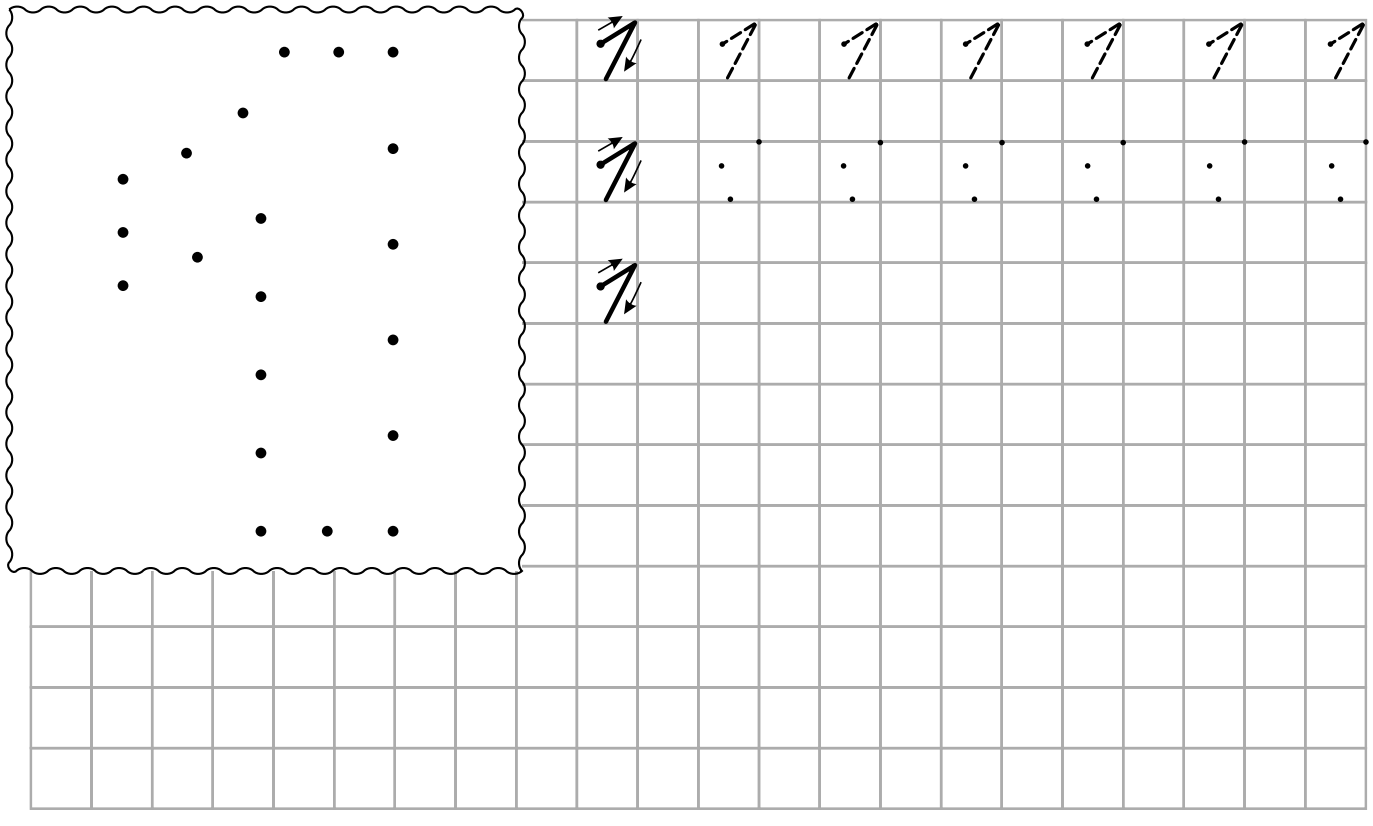

Обведи 1 гриб, не похожий на остальные.

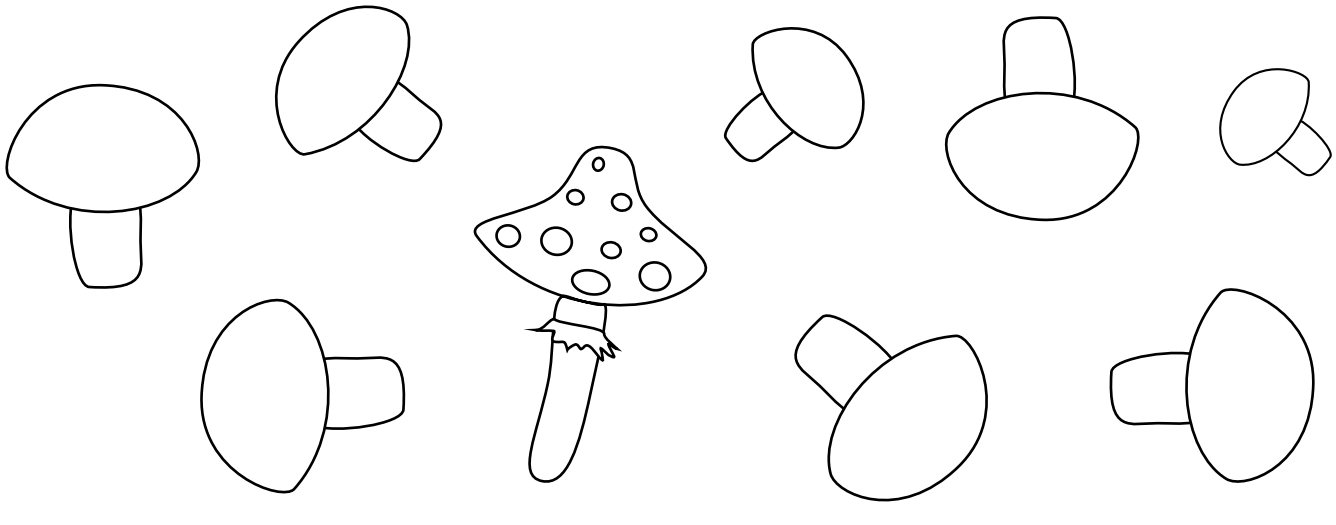

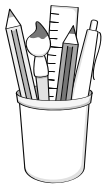

ЧИСЛО И ЦИФРА 2

Найди и обведи правильно написанную цифру 2.

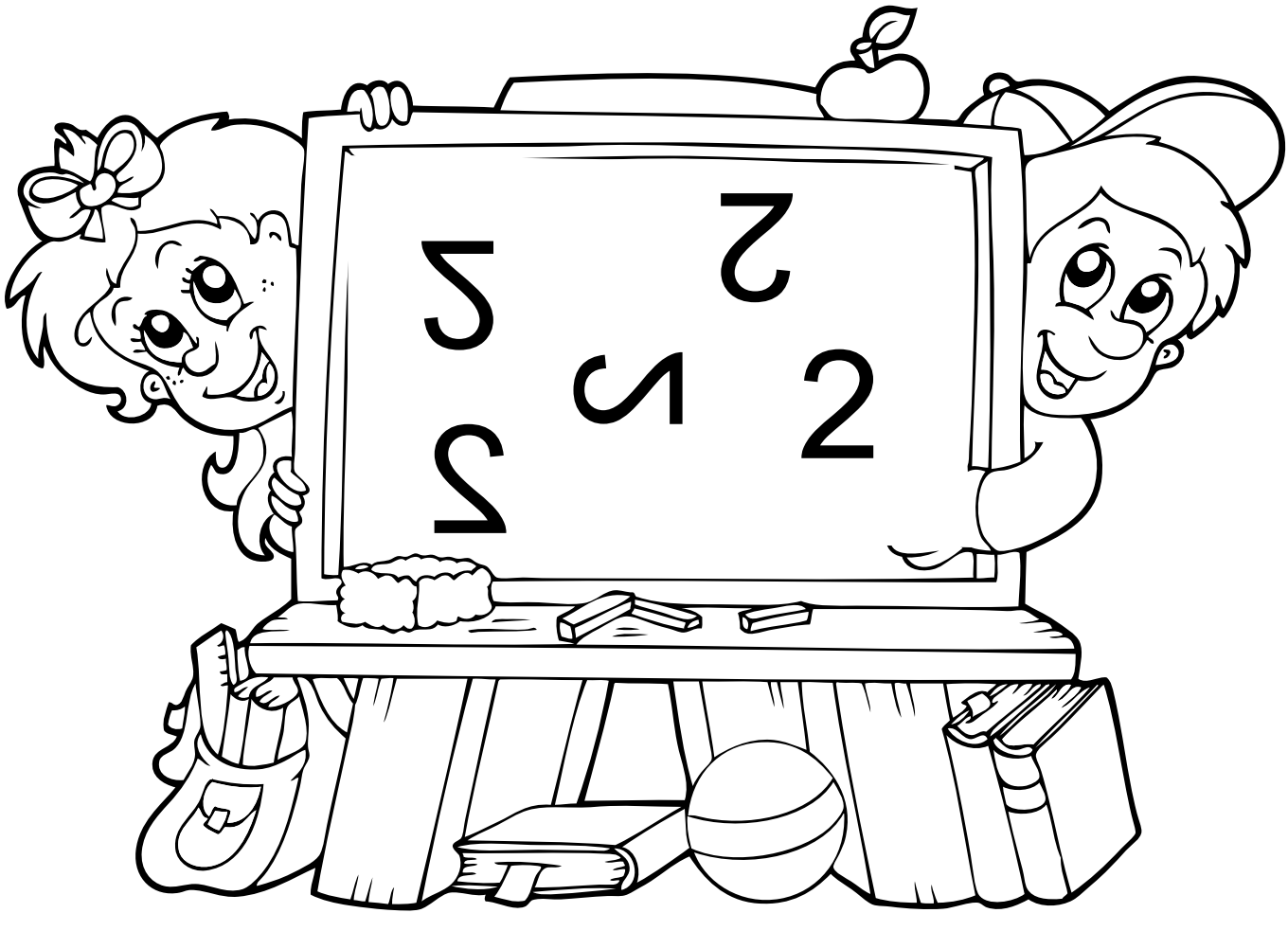

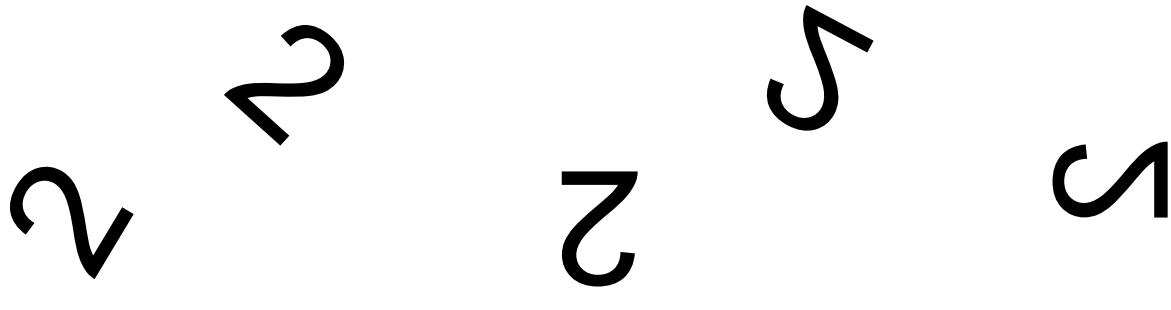

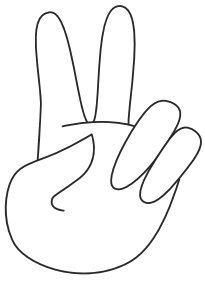

Число ДВА обозначается на письме цифрой 2. Напиши цифру 2.

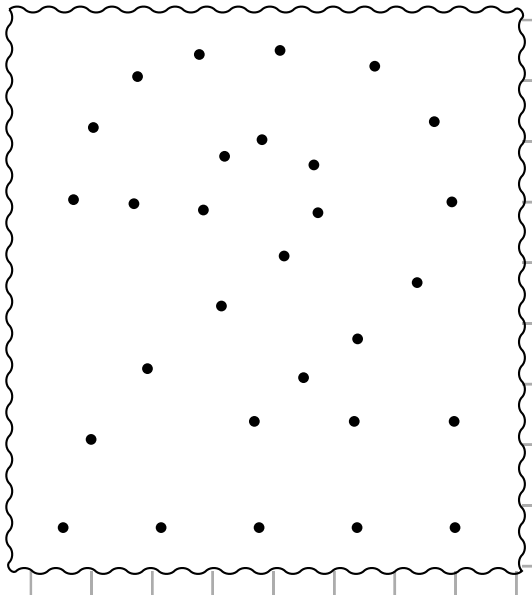

Сделай так, чтобы у каждого ежа было по 2 яблока.

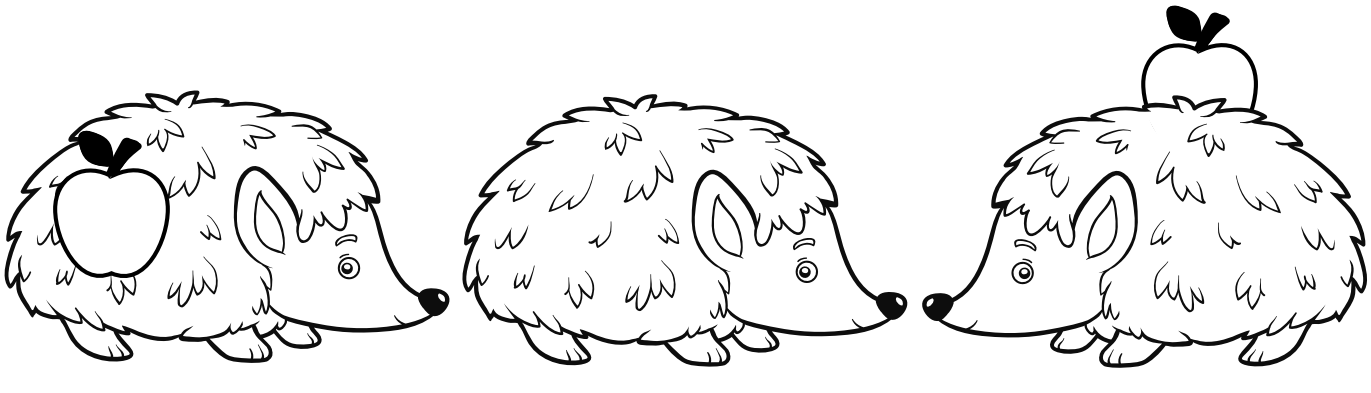

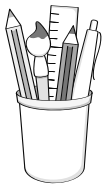

ЧИСЛО И ЦИФРА 3

Посчитай предметы в каждой строке и запиши их количество.

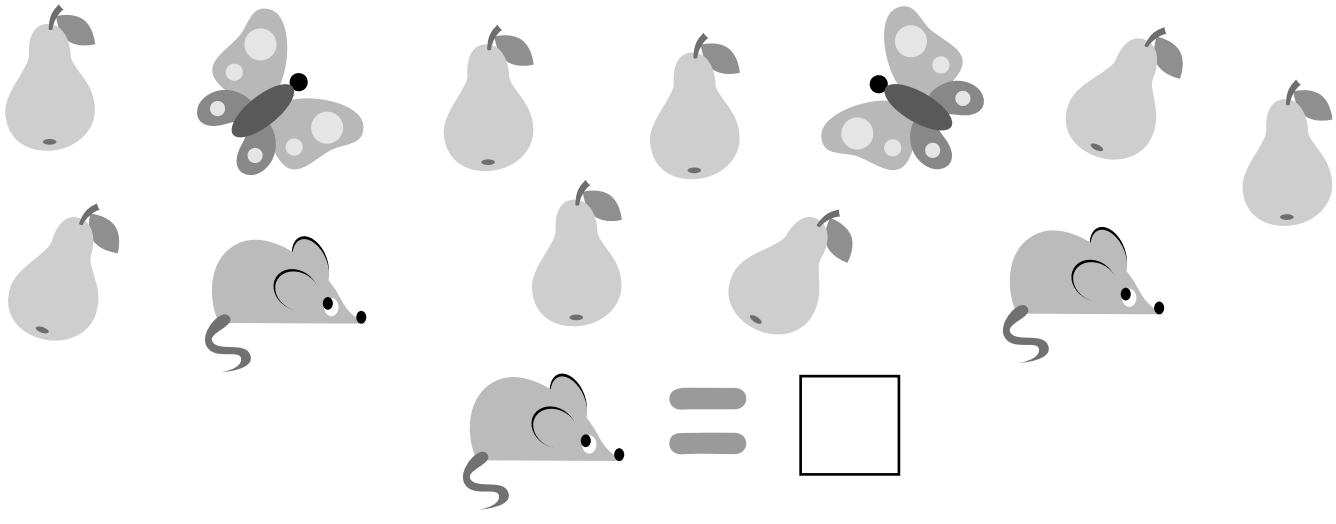

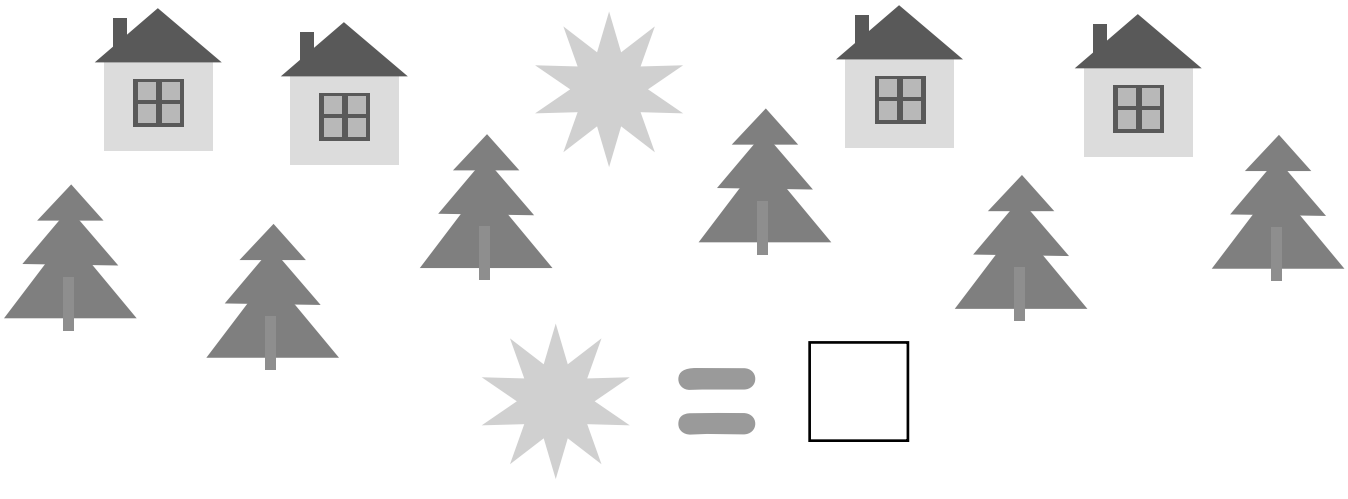

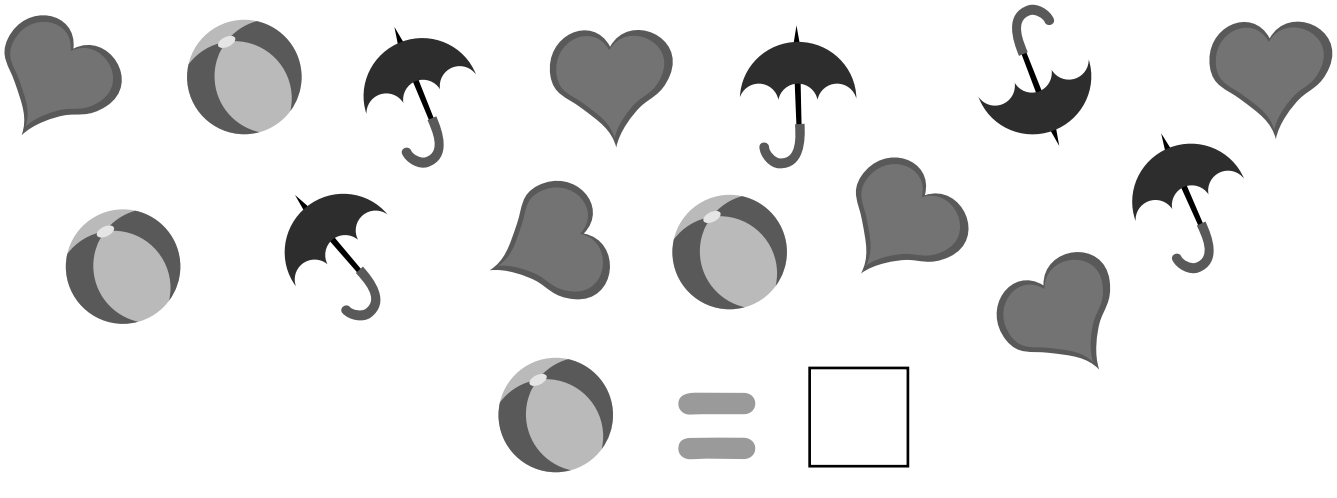

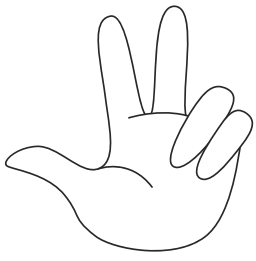

Число ТРИ обозначается на письме цифрой 3. Напиши цифру 3.

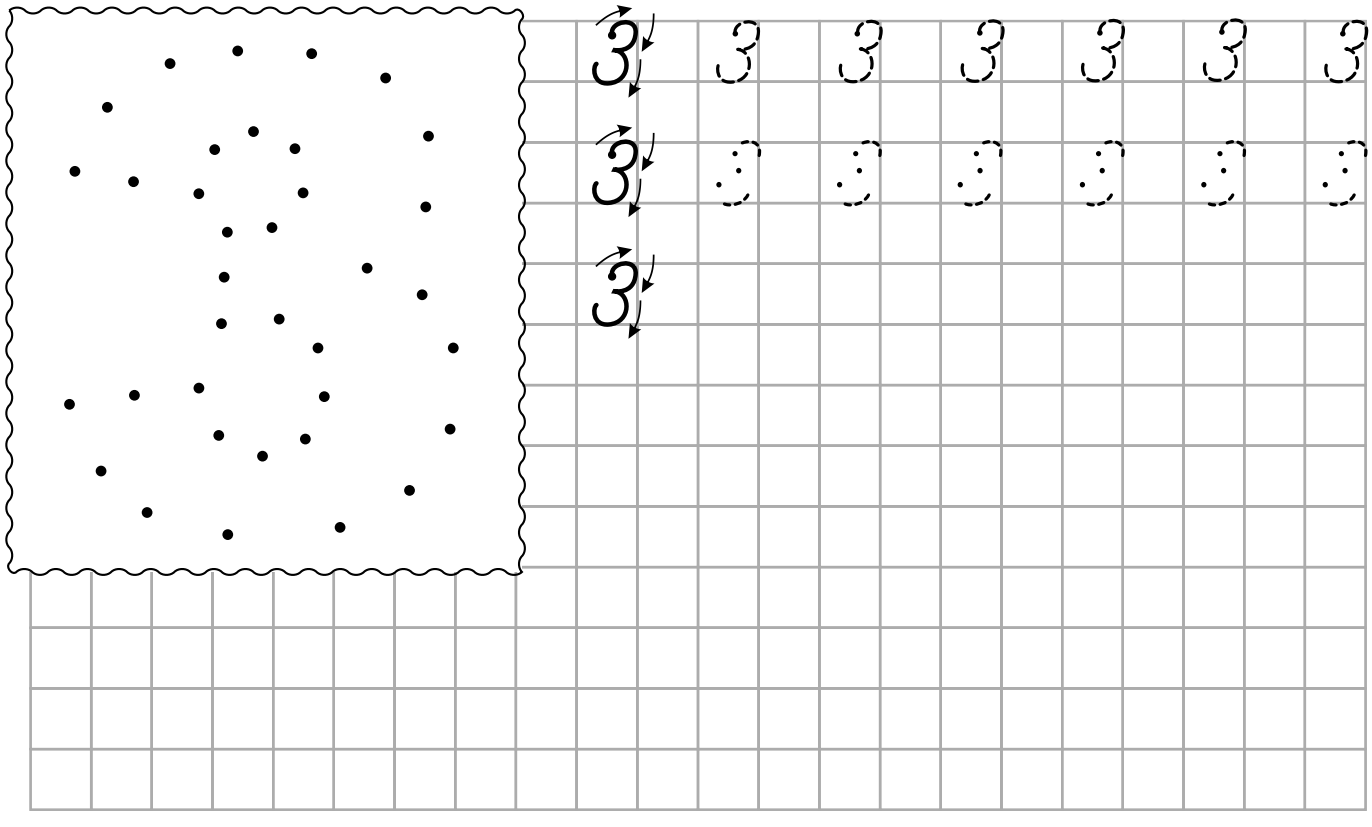

Нарисуй на доме 3 окна.

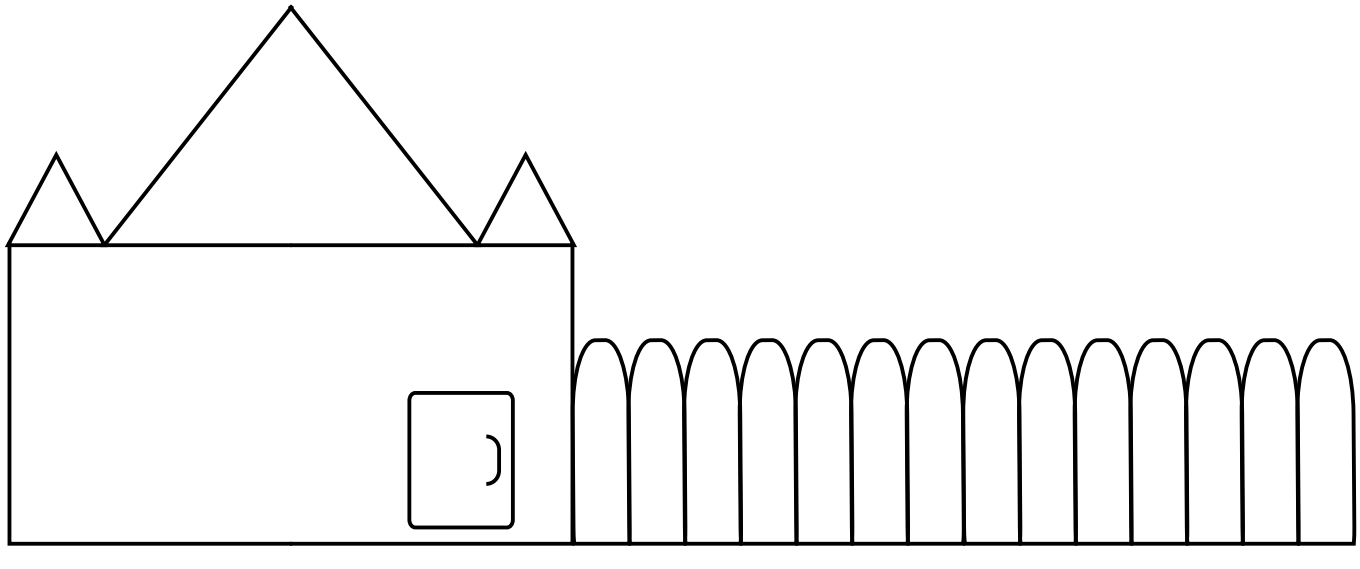

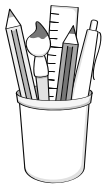

ЧИСЛО И ЦИФРА 4

Посчитай на картинке предметы
и запиши ответы.

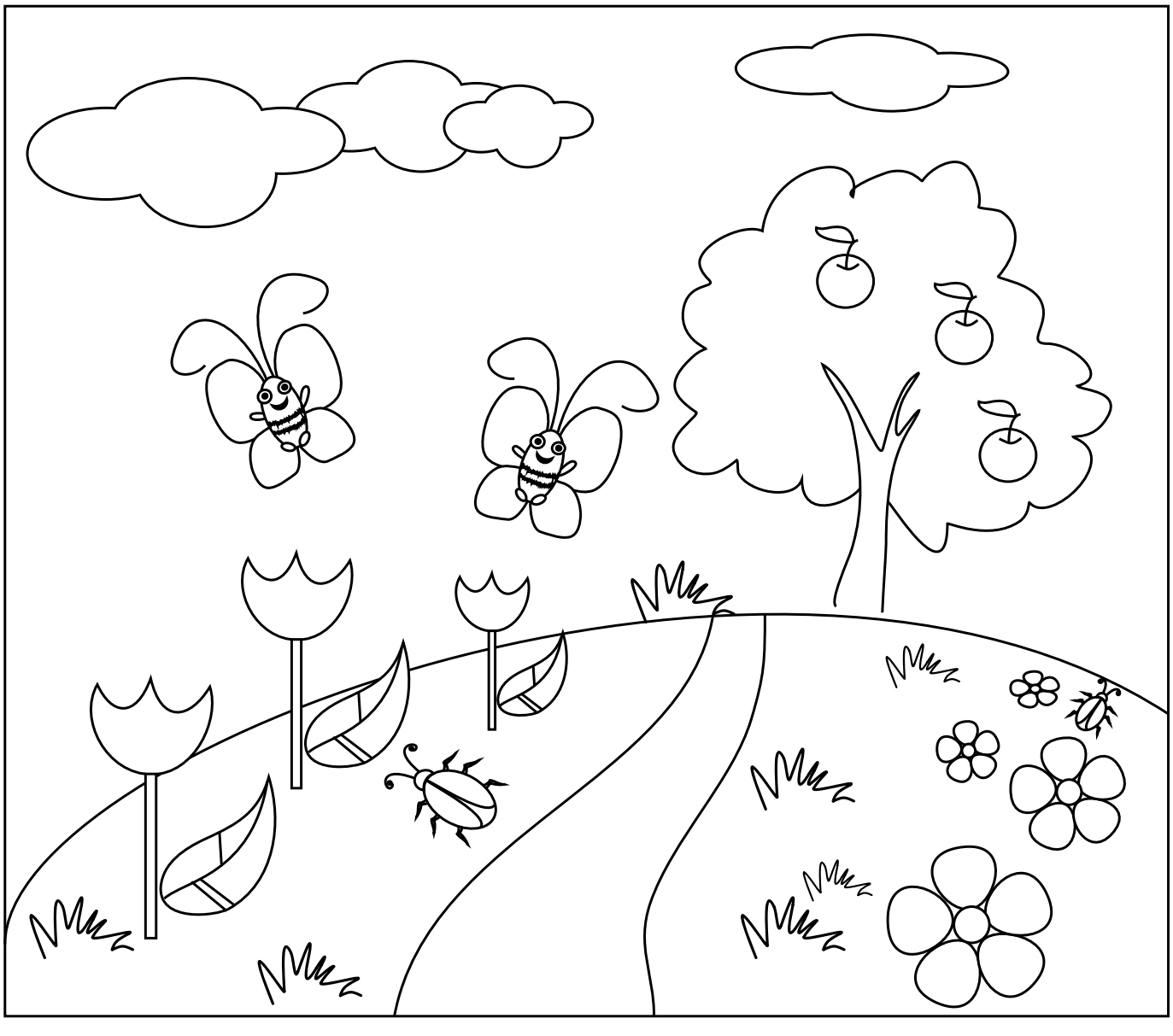

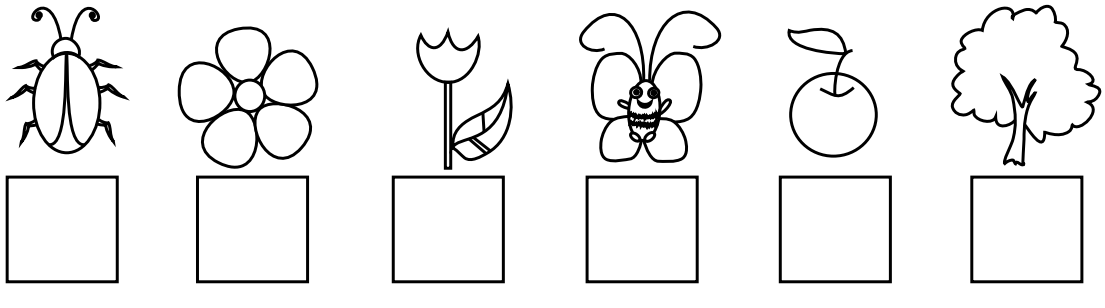

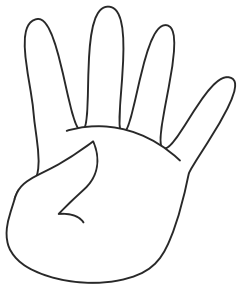

Число ЧЕТЫРЕ обозначается на письме цифрой 4. Напиши цифру 4.

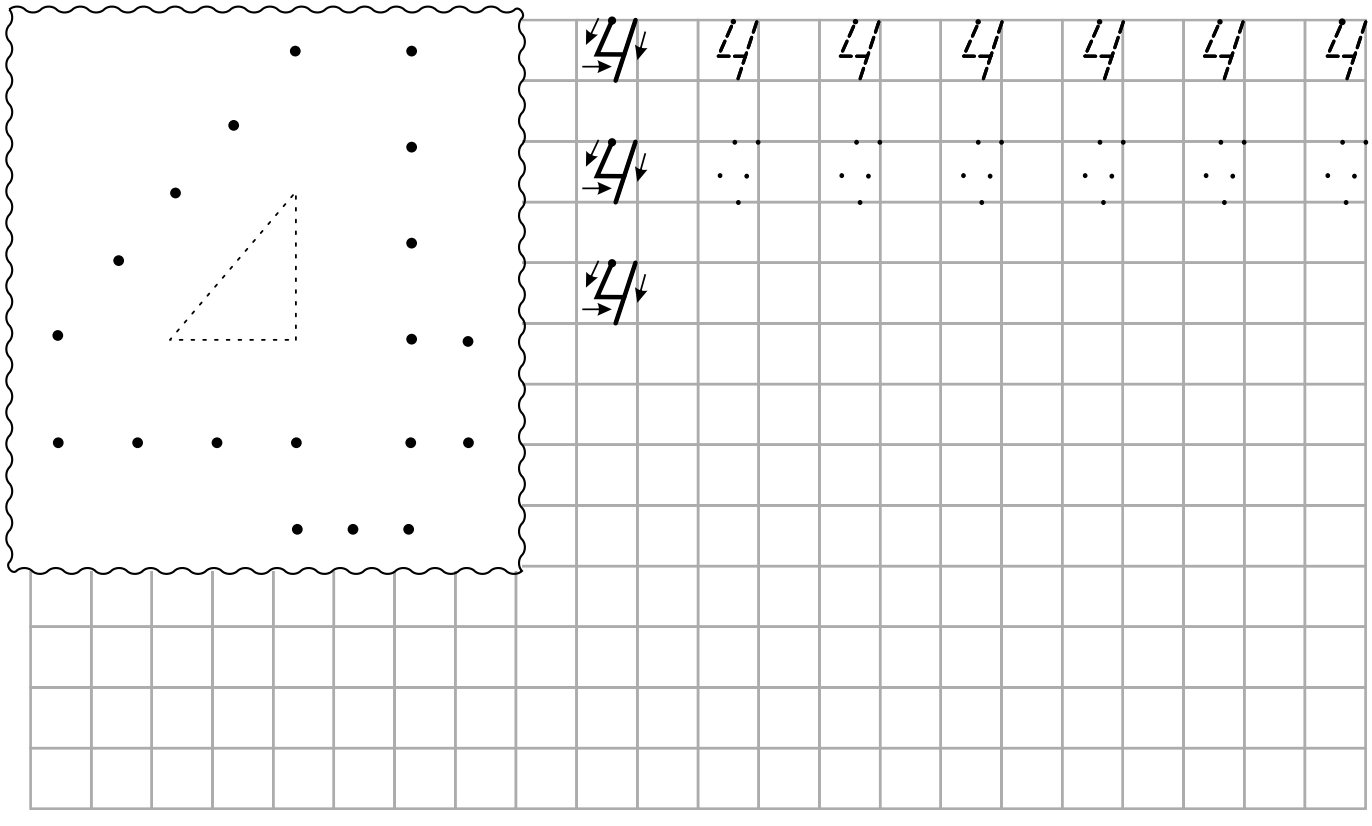

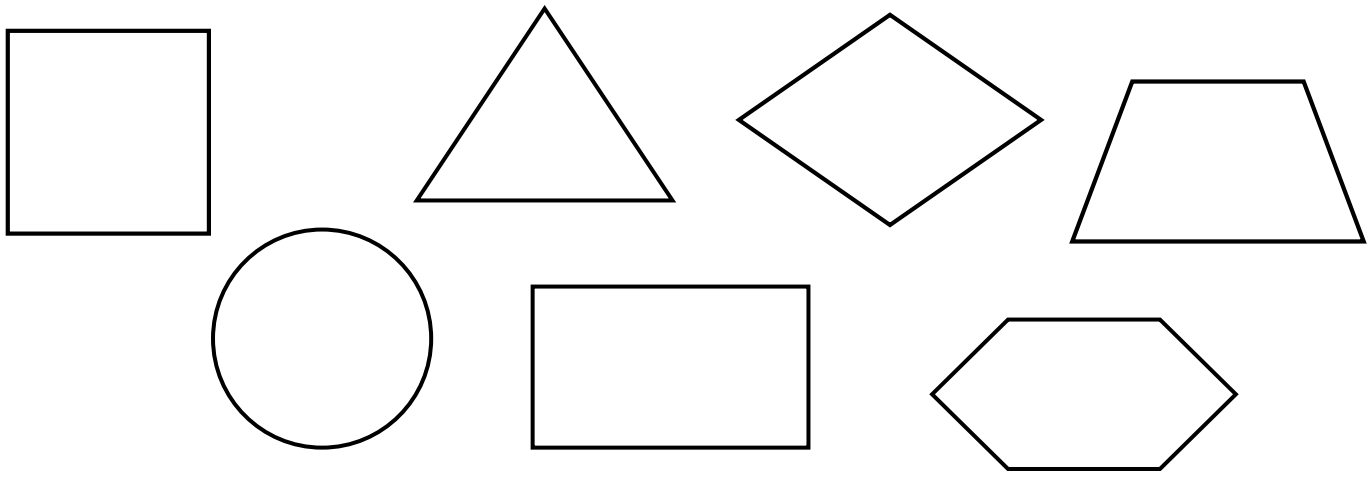

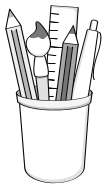

Как называются эти геометрические фигуры? Найди и пронумеруй фигуры, у которых всего 4 угла.

ЧИСЛО И ЦИФРА 5

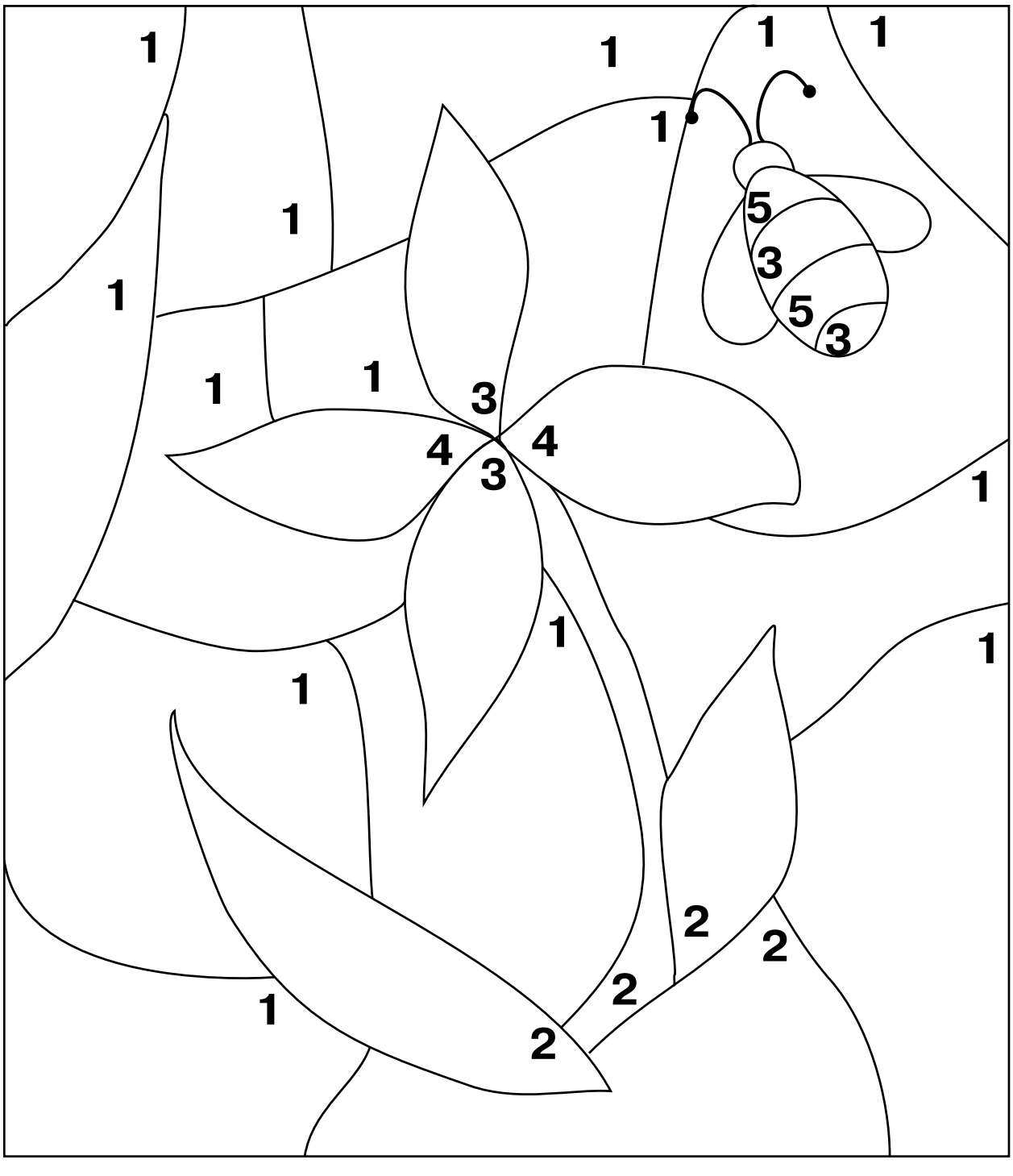

Раскрась цветными карандашами по номерам.

1 — синий; 2 — зелёный; 3 — жёлтый;
4 — красный; 5 — чёрный.

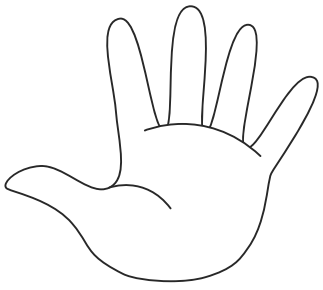

Число ПЯТЬ обозначается на письме цифрой 5. Напиши цифру 5.

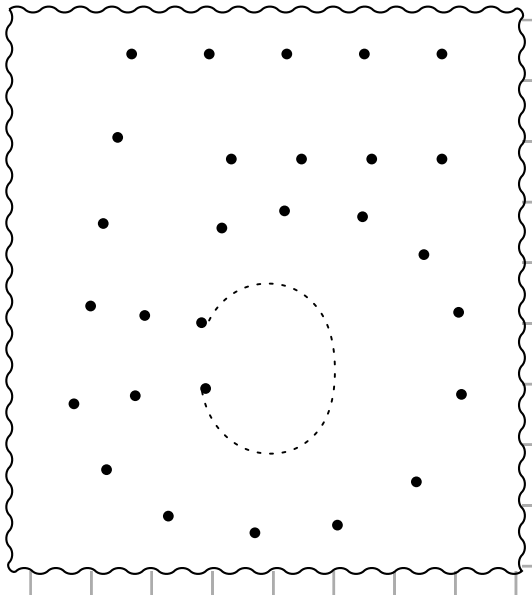

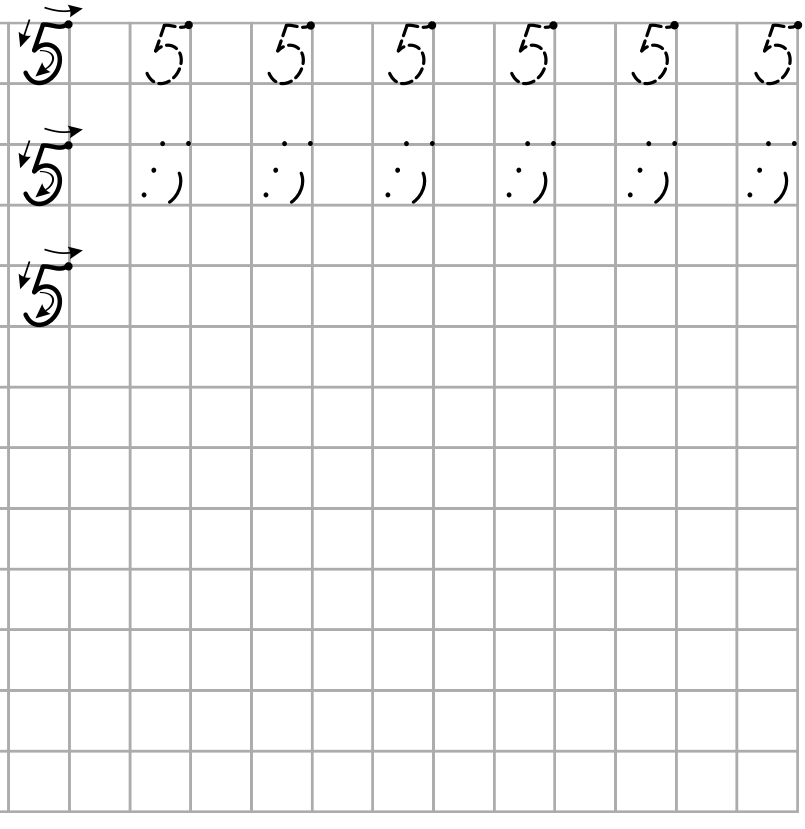

Сколько листьев нужно дорисовать, чтобы их стало 5? Нарисуй их.

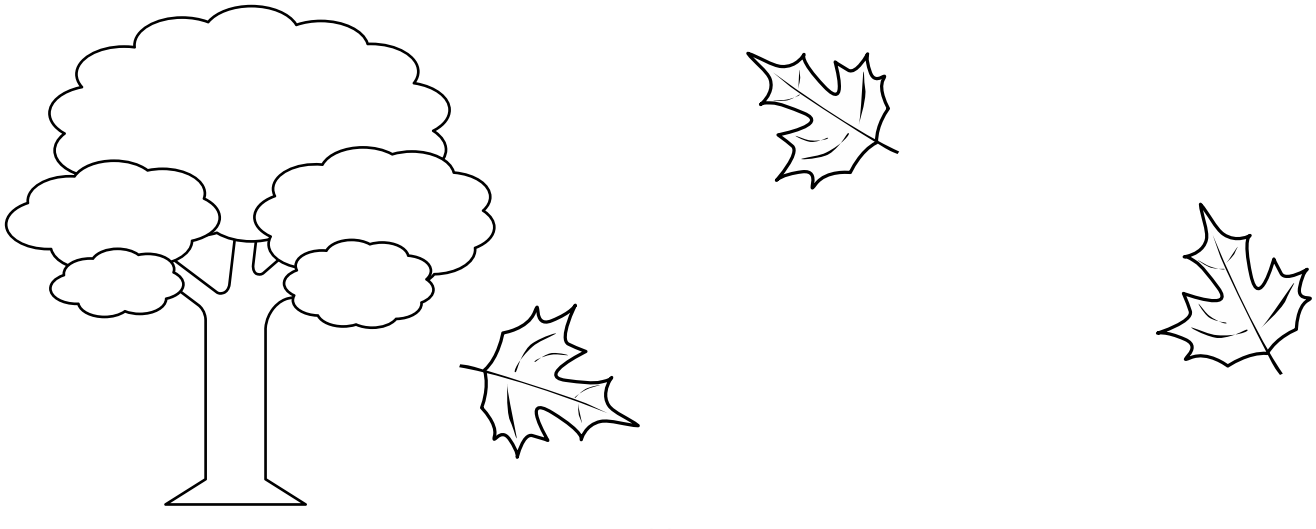

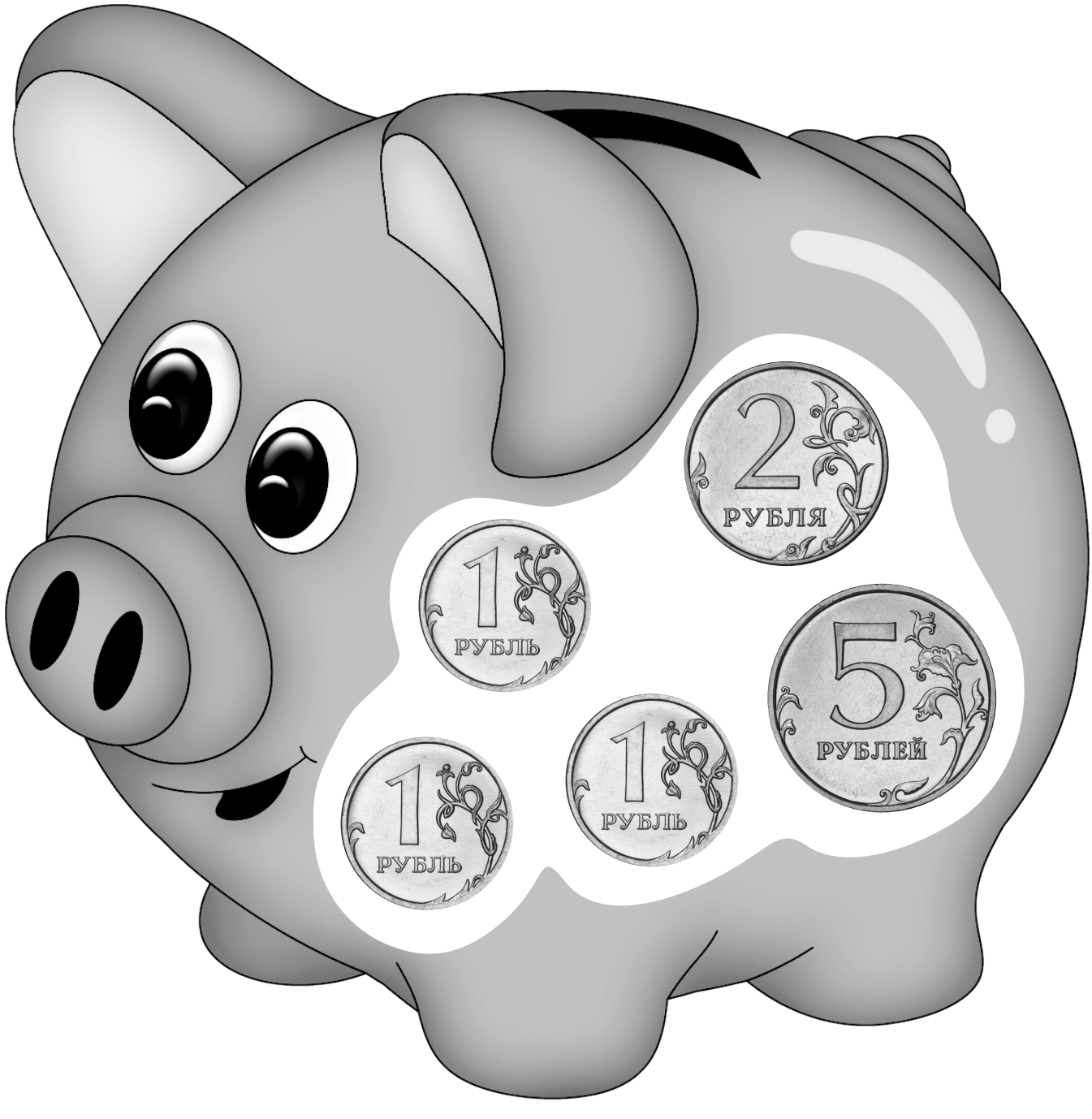

Сколько денег положили в копилку?

Реши текстовые задачи.

1. Ира сорвала с дерева 6 вишен, а Марина — половину того, что сорвала Ира. Сколько вишен они сорвали вместе?

   А) 7 вишен. В) 9 вишен.
   Б) 8 вишен. Г) 10 вишен.

2. Бабушка испекла 4 пирожка с мясом и 3 с капустой. Сколько всего пирожков испекла бабушка?

   А) 7 пирожков. В) 9 пирожков.
   Б) 8 пирожков. Г) 10 пирожков.

3. У Миши было 10 яблок. Половину он отдал брату. Сколько яблок осталось у Миши?

   А) 3 яблока. В) 5 яблок.
   Б) 4 яблока. Г) 6 яблок.

4. У Тани было 5 орехов. Она отдала брату 1 орех, и орехов у детей стало поровну. Сколько орехов было у брата изначально?

   А) 2 ореха. В) 4 ореха.
   Б) 3 ореха. Г) 5 орехов.

5. Высота берёзы 3 метра, а сосна на 2 метра выше берёзы. Какова высота сосны?

   А) 4 метра. В) 6 метров.
   Б) 5 метров. Г) 7 метров.

(Ответы: 1) В; 2) А; 3) В; 4) Б; 5) Б.)

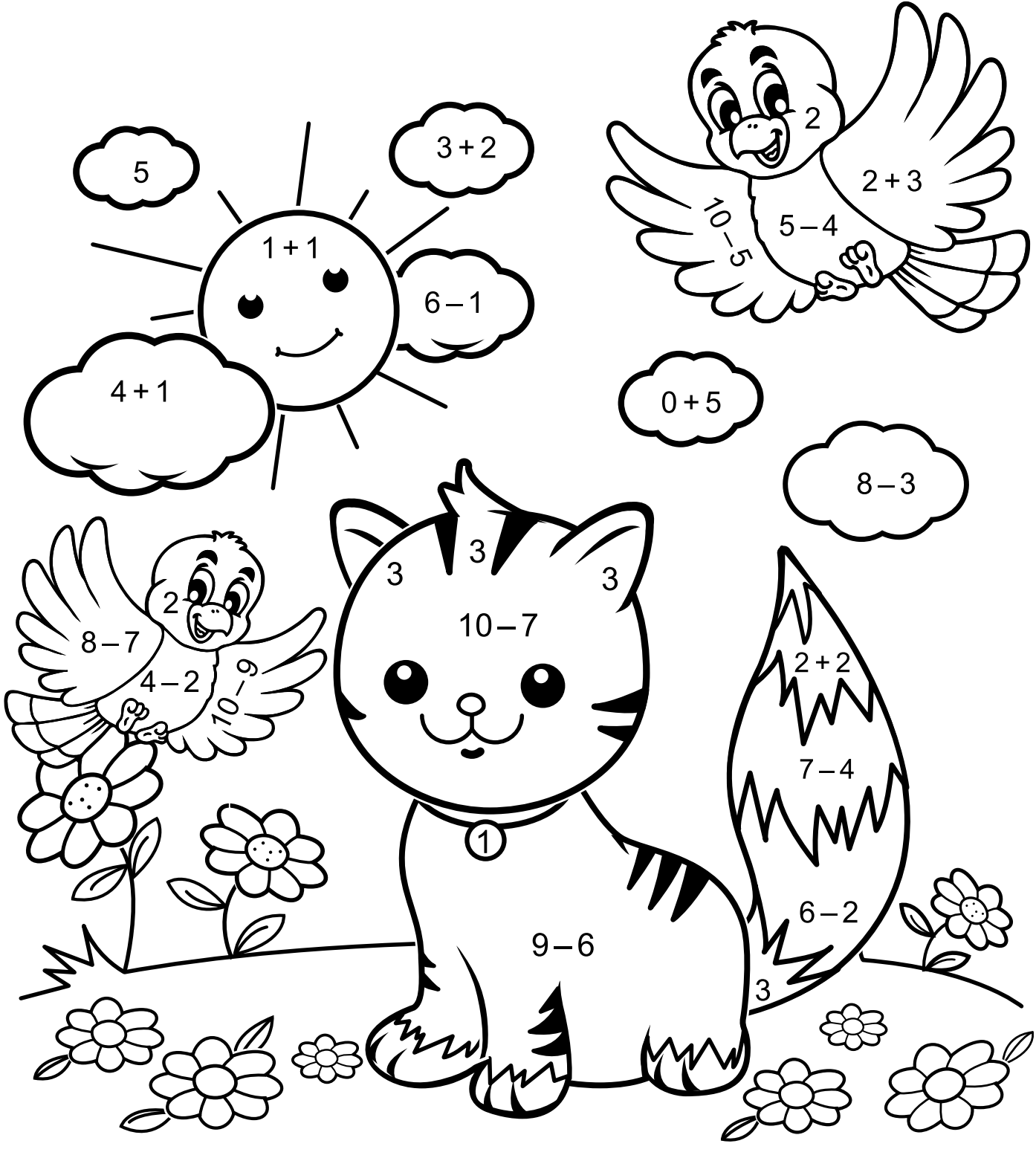

Реши примеры и раскрась цветными карандашами по номерам.

1 — красный; 2 — жёлтый; 3 — серый;
4 — чёрный; 5 — синий.

Ответь на вопросы.

▲	▲	△	▲	▲	▲	▲	▲
△	▲	▲	▲	▲	▲	▲	▲
▲	▲	▲	▲	△	▲	▲	▲
▲	▲	▲	▲	▲	▲	▲	△
▲	▲	▲	△	▲	▲	▲	▲
▲	△	▲	▲	▲	▲	▲	▲
▲	▲	▲	▲	▲	△	▲	▲
▲	▲	▲	▲	▲	▲	△	▲

1. Сколько в четырёхугольнике вертикальных рядов?
2. Сколько в четырёхугольнике горизонтальных рядов?
3. Каким по счёту стоит белый треугольник в первом горизонтальном ряду?
4. Сколько чёрных треугольников стоит после белого в шестом горизонтальном ряду?
5. В каком вертикальном ряду белый треугольник стоит на последнем месте?

(Ответы: 1) 8; 2) 8; 3) третьим по счёту; 4) 6; 5) в седьмом ряду.)